

มากกว่าน้อยกว่า ประโยคสัญลักษณ์

เขียนโดย Administrator

วันอาทิตย์ที่ 19 ธันวาคม 2010 เวลา 13:44 น. - แก้ไขล่าสุด วันพุธที่ 07 มีนาคม 2012 เวลา 12:47 น.



แบบฝึกหัด คณิตศาสตร์

{multithumb}















มากกว่าน้อยกว่า ประโยคสัญลักษณ์



แบบฝึกหัดคณิตศาสตร์
ชุด : มากกว่าน้อยกว่า / รูปภาพ ชุดที่ 1

ชื่อ - นามสกุล คณะ













	 <input type="text"/> 
	ด.อ. ประโยคสัญลักษณ์ คือ $4 > 3$
1	 <input type="text"/>  ประโยคสัญลักษณ์ คือ
2	 <input type="text"/>  ประโยคสัญลักษณ์ คือ
3	 <input type="text"/>  ประโยคสัญลักษณ์ คือ
4	 <input type="text"/>  ประโยคสัญลักษณ์ คือ
5	 <input type="text"/>  ประโยคสัญลักษณ์ คือ

www.karn.tv สงวนลิขสิทธิ์ (พ.ศ. 2554) ห้ามเผยแพร่โดยไม่ได้รับอนุญาตจากโรงเรียนศรีนครินทรวิโรฒราชบุรี



แบบฝึกหัดคณิตศาสตร์
ชุด : มากกว่าน้อยกว่า / รูปภาพ ชุดที่ 2

ชื่อ - นามสกุล คณะ

	 <input type="text"/> 
	ด.อ. ประโยคสัญลักษณ์ คือ $4 > 3$
1	 <input type="text"/>  ประโยคสัญลักษณ์ คือ
2	 <input type="text"/>  ประโยคสัญลักษณ์ คือ
3	 <input type="text"/>  ประโยคสัญลักษณ์ คือ
4	 <input type="text"/>  ประโยคสัญลักษณ์ คือ
5	 <input type="text"/>  ประโยคสัญลักษณ์ คือ

www.karn.tv สงวนลิขสิทธิ์ (พ.ศ. 2554) ห้ามเผยแพร่โดยไม่ได้รับอนุญาตจากโรงเรียนศรีนครินทรวิโรฒราชบุรี

มากกว่าน้อยกว่า ประโยคสัญลักษณ์



















เขียนโดย Administrator

วันอาทิตย์ที่ 19 ธันวาคม 2010 เวลา 13:44 น. - แก้ไขล่าสุด วันพุธที่ 07 มีนาคม 2012 เวลา 12:47 น.



แบบฝึกหัดคณิตศาสตร์
ชุด : มากกว่าน้อยกว่า / รูปภาพ ชุดที่ 3

ชื่อ - นามสกุล คสมแนม



















	  
ด.ย. ประโยคสัญลักษณ์ คือ	4 > 3
1	   ประโยคสัญลักษณ์ คือ
2	   ประโยคสัญลักษณ์ คือ
3	   ประโยคสัญลักษณ์ คือ
4	   ประโยคสัญลักษณ์ คือ
5	   ประโยคสัญลักษณ์ คือ

www.karn.tv ชุดที่ 3 - ประเด็น (ประเด็นที่ 1) เรื่องเปรียบเทียบจำนวนจากภาพและสัญลักษณ์



แบบฝึกหัดคณิตศาสตร์
ชุด : มากกว่าน้อยกว่า / รูปภาพ ชุดที่ 4

ชื่อ - นามสกุล คสมแนม

	  
ด.ย. ประโยคสัญลักษณ์ คือ	4 > 3
1	   ประโยคสัญลักษณ์ คือ
2	   ประโยคสัญลักษณ์ คือ
3	   ประโยคสัญลักษณ์ คือ
4	   ประโยคสัญลักษณ์ คือ
5	   ประโยคสัญลักษณ์ คือ

www.karn.tv ชุดที่ 4 - ประเด็น (ประเด็นที่ 1) เรื่องเปรียบเทียบจำนวนจากภาพและสัญลักษณ์

11919 เครื่องคิดเลขที่ 1
















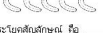


แบบฝึกหัดชุดที่ 2

แบบฝึกหัดชุดที่ 3



แบบฝึกหัดคณิตศาสตร์
ชุด : มากกว่าน้อยกว่า / รูปภาพ ชุดที่ 5

ชื่อ - นามสกุล คสมแนม

	  
ด.ย. ประโยคสัญลักษณ์ คือ	4 > 3
1	   ประโยคสัญลักษณ์ คือ
2	   ประโยคสัญลักษณ์ คือ
3	   ประโยคสัญลักษณ์ คือ
4	   ประโยคสัญลักษณ์ คือ
5	   ประโยคสัญลักษณ์ คือ

www.karn.tv ชุดที่ 5 - ประเด็น (ประเด็นที่ 1) เรื่องเปรียบเทียบจำนวนจากภาพและสัญลักษณ์

มากกว่าน้อยกว่า ประโยคสัญลักษณ์

เขียนโดย Administrator

วันอาทิตย์ที่ 19 ธันวาคม 2010 เวลา 13:44 น. - แก้ไขล่าสุด วันพุธที่ 07 มีนาคม 2012 เวลา 12:47 น.



แบบฝึกหัดคณิตศาสตร์
ชุด : มากกว่าน้อยกว่า / รูปภาพ ชุดที่ 6

ชื่อ - นามสกุล คสเนน

	<p>ด.บ. ประโยคสัญลักษณ์ คือ $4 > 3$</p>
1	<p>ประโยคสัญลักษณ์ คือ _____</p>
2	<p>ประโยคสัญลักษณ์ คือ _____</p>
3	<p>ประโยคสัญลักษณ์ คือ _____</p>
4	<p>ประโยคสัญลักษณ์ คือ _____</p>
5	<p>ประโยคสัญลักษณ์ คือ _____</p>

www.karn.tv ชุดที่ 6 - ประเด็น (ประเด็นที่ 6) เรื่องการนับและการเปรียบเทียบจำนวนเชิงจำนวน



แบบฝึกหัดคณิตศาสตร์
ชุด : มากกว่าน้อยกว่า / รูปภาพ ชุดที่ 7

ชื่อ - นามสกุล คสเนน

	<p>ด.บ. ประโยคสัญลักษณ์ คือ $4 > 3$</p>
1	<p>ประโยคสัญลักษณ์ คือ _____</p>
2	<p>ประโยคสัญลักษณ์ คือ _____</p>
3	<p>ประโยคสัญลักษณ์ คือ _____</p>
4	<p>ประโยคสัญลักษณ์ คือ _____</p>
5	<p>ประโยคสัญลักษณ์ คือ _____</p>

www.karn.tv ชุดที่ 7 - ประเด็น (ประเด็นที่ 7) เรื่องการนับและการเปรียบเทียบจำนวนเชิงจำนวน



แบบฝึกหัดคณิตศาสตร์
ชุด : มากกว่าน้อยกว่า / รูปภาพ ชุดที่ 8

ชื่อ - นามสกุล คสเนน

	<p>ด.บ. ประโยคสัญลักษณ์ คือ $4 > 3$</p>
1	<p>ประโยคสัญลักษณ์ คือ _____</p>
2	<p>ประโยคสัญลักษณ์ คือ _____</p>
3	<p>ประโยคสัญลักษณ์ คือ _____</p>
4	<p>ประโยคสัญลักษณ์ คือ _____</p>
5	<p>ประโยคสัญลักษณ์ คือ _____</p>

www.karn.tv ชุดที่ 8 - ประเด็น (ประเด็นที่ 8) เรื่องการนับและการเปรียบเทียบจำนวนเชิงจำนวน

แบบฝึกหัดชุดที่ 5

แบบฝึกหัดชุดที่ 6

แบบฝึกหัดชุดที่ 7

มากกว่าน้อยกว่า ประโยคสัญลักษณ์



















เขียนโดย Administrator

วันอาทิตย์ที่ 19 ธันวาคม 2010 เวลา 13:44 น. - แก้ไขล่าสุด วันพุธที่ 07 มีนาคม 2012 เวลา 12:47 น.



แบบฝึกหัดคณิตศาสตร์
ชุด : มากกว่าน้อยกว่า / รูปภาพ ชุดที่ 9

ชื่อ - นามสกุล คสแนม



















	  
ด.ม. ประโยคสัญลักษณ์ คือ 4 > 3	
1    ประโยคสัญลักษณ์ คือ	
2    ประโยคสัญลักษณ์ คือ	
3    ประโยคสัญลักษณ์ คือ	
4    ประโยคสัญลักษณ์ คือ	
5    ประโยคสัญลักษณ์ คือ	

www.karn.tv ชุดที่ 9 - ประเด็น (ประเด็นที่ 1) เรื่องการนับและการเปรียบเทียบจำนวนเชิงจำนวนที่ 9



แบบฝึกหัดคณิตศาสตร์
ชุด : มากกว่าน้อยกว่า / รูปภาพ ชุดที่ 10

ชื่อ - นามสกุล คสแนม



















	  
ด.ม. ประโยคสัญลักษณ์ คือ 4 > 3	
1    ประโยคสัญลักษณ์ คือ	
2    ประโยคสัญลักษณ์ คือ	
3    ประโยคสัญลักษณ์ คือ	
4    ประโยคสัญลักษณ์ คือ	
5    ประโยคสัญลักษณ์ คือ	

www.karn.tv ชุดที่ 10 - ประเด็น (ประเด็นที่ 1) เรื่องการนับและการเปรียบเทียบจำนวนเชิงจำนวนที่ 10



แบบฝึกหัดคณิตศาสตร์
ชุด : มากกว่าน้อยกว่า / รูปภาพ ชุดที่ 11

ชื่อ - นามสกุล คสแนม

	  
ด.ม. ประโยคสัญลักษณ์ คือ 4 > 3	
1    ประโยคสัญลักษณ์ คือ	
2    ประโยคสัญลักษณ์ คือ	
3    ประโยคสัญลักษณ์ คือ	
4    ประโยคสัญลักษณ์ คือ	
5    ประโยคสัญลักษณ์ คือ	

www.karn.tv ชุดที่ 11 - ประเด็น (ประเด็นที่ 1) เรื่องการนับและการเปรียบเทียบจำนวนเชิงจำนวนที่ 11

มากกว่าน้อยกว่า ประโยคสัญลักษณ์



















เขียนโดย Administrator

วันอาทิตย์ที่ 19 ธันวาคม 2010 เวลา 13:44 น. - แก้ไขล่าสุด วันพุธที่ 07 มีนาคม 2012 เวลา 12:47 น.



แบบฝึกหัดคณิตศาสตร์
ชุด: มากกว่าน้อยกว่า / รูปภาพ ชุดที่ 12

ชื่อ - นามสกุล คสมแบบ

	  
ด.ย. ประโยคสัญลักษณ์ คือ 4 > 3	
1   	
ประโยคสัญลักษณ์ คือ	
2   	
ประโยคสัญลักษณ์ คือ	
3   	
ประโยคสัญลักษณ์ คือ	
4   	
ประโยคสัญลักษณ์ คือ	
5   	
ประโยคสัญลักษณ์ คือ	

www.karn.tv ชุดที่ 12 - 12.12.10 (วันที่ 12) ชุดที่ 12.12.10 (วันที่ 12) ชุดที่ 12.12.10 (วันที่ 12) ชุดที่ 12.12.10 (วันที่ 12)

แบบฝึกหัดชุดที่ 10



















แบบฝึกหัดชุดที่ 10

แบบฝึกหัดชุดที่ 11



แบบฝึกหัดคณิตศาสตร์
ชุด: มากกว่าน้อยกว่า / รูปภาพ ชุดที่ 13

ชื่อ - นามสกุล คสมแบบ



















	  
ด.ย. ประโยคสัญลักษณ์ คือ 4 > 3	
1   	
ประโยคสัญลักษณ์ คือ	
2   	
ประโยคสัญลักษณ์ คือ	
3   	
ประโยคสัญลักษณ์ คือ	
4   	
ประโยคสัญลักษณ์ คือ	
5   	
ประโยคสัญลักษณ์ คือ	

www.karn.tv ชุดที่ 13 - 13.12.10 (วันที่ 13) ชุดที่ 13.12.10 (วันที่ 13) ชุดที่ 13.12.10 (วันที่ 13) ชุดที่ 13.12.10 (วันที่ 13)



แบบฝึกหัดคณิตศาสตร์
ชุด: มากกว่าน้อยกว่า / รูปภาพ ชุดที่ 14

ชื่อ - นามสกุล คสมแบบ

	  
ด.ย. ประโยคสัญลักษณ์ คือ 4 > 3	
1   	
ประโยคสัญลักษณ์ คือ	
2   	
ประโยคสัญลักษณ์ คือ	
3   	
ประโยคสัญลักษณ์ คือ	
4   	
ประโยคสัญลักษณ์ คือ	
5   	
ประโยคสัญลักษณ์ คือ	

www.karn.tv ชุดที่ 14 - 14.12.10 (วันที่ 14) ชุดที่ 14.12.10 (วันที่ 14) ชุดที่ 14.12.10 (วันที่ 14) ชุดที่ 14.12.10 (วันที่ 14)

มากกว่าน้อยกว่า ประโยคสัญลักษณ์



















เขียนโดย Administrator

วันอาทิตย์ที่ 19 ธันวาคม 2010 เวลา 13:44 น. - แก้ไขล่าสุด วันพุธที่ 07 มีนาคม 2012 เวลา 12:47 น.



แบบฝึกหัดคณิตศาสตร์
ชุด: มากกว่าน้อยกว่า / รูปภาพ ชุดที่ 15

ชื่อ - นามสกุล คสมเนน

	  
จ.ย. ประโยคสัญลักษณ์ คือ 4 > 3	
1   	
ประโยคสัญลักษณ์ คือ	
2   	
ประโยคสัญลักษณ์ คือ	
3   	
ประโยคสัญลักษณ์ คือ	
4   	
ประโยคสัญลักษณ์ คือ	
5   	
ประโยคสัญลักษณ์ คือ	

www.karn.tv © 2010 - สงวนลิขสิทธิ์ © โทร 02-25555555 หรือ 02-25555555

หัดเขียนประโยคสัญลักษณ์มากกว่าน้อยกว่า โดยใช้รูปภาพประกอบก่อนเขียนประโยคสัญลักษณ์

แบบฝึกหัดชุดที่ 15