เขียนโดย Administrator
วันพุธที่ 22 ธันวาคม 2010 เวลา 01:43 น. - แก้ไขล่าสุด วันพุธที่ 07 มีนาคม 2012 เวลา 13:02 น.

แบบฝึกหัด คณิตศาสตร์ _____

{multithumb}

การบวก วงจำนวนรูปภาพ

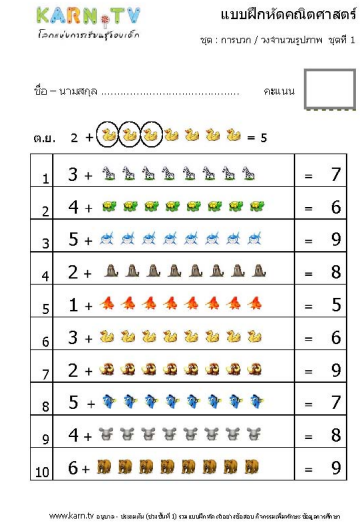

KARN.TV

แบบฝึกหัดคณิตศาสตร์

ชุด : การบวก / วงจำนวนรูปภาพ ชุดที่ 1

ชื่อ – นามสกุล ..... คะแนน

ต.ย. 2 + = 5

1	3 +	= 7
2	4 +	= 6
3	5 +	= 9
4	2 +	= 8
5	1 +	= 5
6	3 +	= 6
7	2 +	= 9
8	5 +	= 7
9	4 +	= 8
10	6 +	= 9

www.karn.tv อนุบาล - ประถมต้น (ประถมปีที่ 1) ชาย แบบฝึกหัด เตือนว่าหรือสอบ ก็ทรงเพื่อศึกษา ข้อมูลการศึกษา

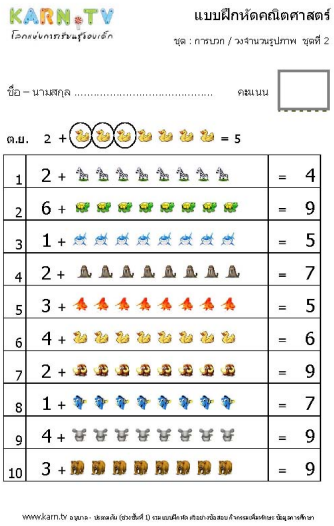

KARN.TV

แบบฝึกหัดคณิตศาสตร์

ชุด : การบวก / วงจำนวนรูปภาพ ชุดที่ 2

ชื่อ – นามสกุล ..... คะแนน

ต.ย. 2 + = 5

1	2 +	= 4
2	6 +	= 9
3	1 +	= 5
4	2 +	= 7
5	3 +	= 5
6	4 +	= 6
7	2 +	= 9
8	1 +	= 7
9	4 +	= 9
10	3 +	= 9

www.karn.tv อนุบาล - ประถมต้น (ประถมปีที่ 1) ชาย แบบฝึกหัด เตือนว่าหรือสอบ ก็ทรงเพื่อศึกษา ข้อมูลการศึกษา

เขียนโดย Administrator

วันพุธที่ 22 ธันวาคม 2010 เวลา 01:43 น. - แก้ไขล่าสุด วันพุธที่ 07 มีนาคม 2012 เวลา 13:02 น.

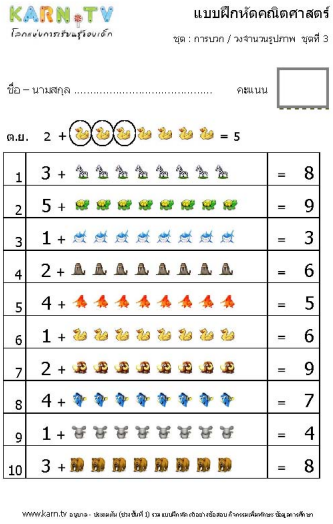

KARN.TV โลกแห่งการรับรู้ของเด็ก

แบบฝึกหัดคณิตศาสตร์

ชุด : การบวก / วงจำนวนรูปภาพ ชุดที่ 3

ชื่อ – นามสกุล ..... คะแนน

ต.ย. 2 + = 5

1	3 +	= 8
2	5 +	= 9
3	1 +	= 3
4	2 +	= 6
5	4 +	= 5
6	1 +	= 6
7	2 +	= 9
8	4 +	= 7
9	1 +	= 4
10	3 +	= 8

www.karn.tv อนุบาล - ประถมต้น (ช่วงชั้นที่ 1) ชุด แบบฝึกหัด เรื่องอ่านตัวอักษร ก-ฮ ตรวจคำศัพท์ และ ข้อมูลภาษาศึกษา

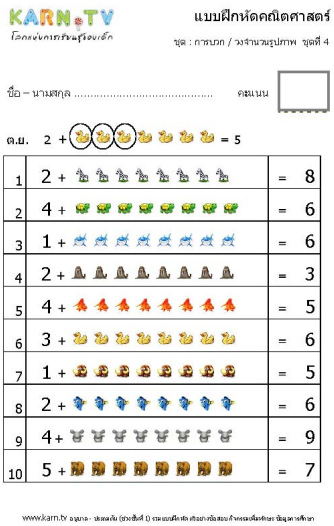

KARN.TV โลกแห่งการรับรู้ของเด็ก

แบบฝึกหัดคณิตศาสตร์

ชุด : การบวก / วงจำนวนรูปภาพ ชุดที่ 4

ชื่อ – นามสกุล ..... คะแนน

ต.ย. 2 + = 5

1	2 +	= 8
2	4 +	= 6
3	1 +	= 6
4	2 +	= 3
5	4 +	= 5
6	3 +	= 6
7	1 +	= 5
8	2 +	= 6
9	4+	= 9
10	5 +	= 7

www.karn.tv อนุบาล - ประถมต้น (ช่วงชั้นที่ 1) ชุด แบบฝึกหัด เรื่องอ่านตัวอักษร ก-ฮ ตรวจคำศัพท์ และ ข้อมูลภาษาศึกษา

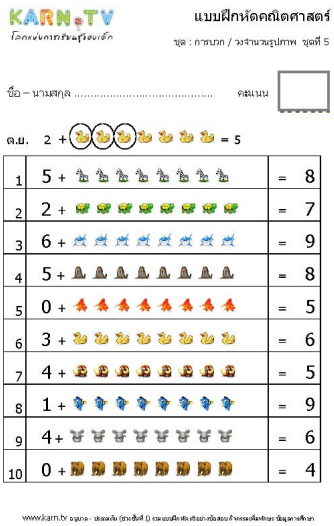

KARN.TV โลกแห่งการรับรู้ของเด็ก

แบบฝึกหัดคณิตศาสตร์

ชุด : การบวก / วงจำนวนรูปภาพ ชุดที่ 5

ชื่อ – นามสกุล ..... คะแนน

ต.ย. 2 + = 5

1	5 +	= 8
2	2 +	= 7
3	6 +	= 9
4	5 +	= 8
5	0 +	= 5
6	3 +	= 6
7	4 +	= 5
8	1 +	= 9
9	4+	= 6
10	0 +	= 4

www.karn.tv อนุบาล - ประถมต้น (ช่วงชั้นที่ 1) ชุด แบบฝึกหัด เรื่องอ่านตัวอักษร ก-ฮ ตรวจคำศัพท์ และ ข้อมูลภาษาศึกษา

แบบฝึกหัดชุดที่ 1 แบบฝึกหัดชุดที่ 2 แบบฝึกหัดชุดที่ 3

เขียนโดย Administrator

วันพุธที่ 22 ธันวาคม 2010 เวลา 01:43 น. - แก้ไขล่าสุด วันพุธที่ 07 มีนาคม 2012 เวลา 13:02 น.

KARN.TV
โลกแห่งการรับรู้ของเด็ก

แบบฝึกหัดคณิตศาสตร์

ชุด : การบวก / วงจำนวนรูปภาพ ชุดที่ 6

ชื่อ – นามสกุล ..... คะแนน

ต.ย. 2 + = 5

1	0 +	= 5
2	3 +	= 7
3	1 +	= 4
4	2 +	= 8
5	3 +	= 7
6	0 +	= 6
7	4 +	= 8
8	3 +	= 5
9	2 +	= 9
10	1 +	= 5

www.karn.tv อนุบาล - ประถมต้น (ช่วงชั้นที่ 1) ตัวอย่างข้อสอบ ก็ทดสอบเพื่อศึกษา ข้อมูลทางศึกษา

KARN.TV
โลกแห่งการรับรู้ของเด็ก

แบบฝึกหัดคณิตศาสตร์

ชุด : การบวก / วงจำนวนรูปภาพ ชุดที่ 7

ชื่อ – นามสกุล ..... คะแนน

ต.ย. 2 + = 5

1	2 +	= 5
2	0 +	= 7
3	3 +	= 4
4	4 +	= 6
5	1 +	= 5
6	5 +	= 9
7	2 +	= 7
8	6 +	= 8
9	2 +	= 5
10	7 +	= 9

www.karn.tv อนุบาล - ประถมต้น (ช่วงชั้นที่ 1) ตัวอย่างข้อสอบ ก็ทดสอบเพื่อศึกษา ข้อมูลทางศึกษา

KARN.TV
โลกแห่งการรับรู้ของเด็ก

แบบฝึกหัดคณิตศาสตร์

ชุด : การบวก / วงจำนวนรูปภาพ ชุดที่ 8

ชื่อ – นามสกุล ..... คะแนน

ต.ย. 2 + = 5

1	5 +	= 9
2	1 +	= 5
3	2 +	= 4
4	0 +	= 3
5	6 +	= 9
6	3 +	= 8
7	1 +	= 6
8	5 +	= 7
9	2 +	= 5
10	0 +	= 7

www.karn.tv อนุบาล - ประถมต้น (ช่วงชั้นที่ 1) ตัวอย่างข้อสอบ ก็ทดสอบเพื่อศึกษา ข้อมูลทางศึกษา

เขียนโดย Administrator
วันพุธที่ 22 ธันวาคม 2010 เวลา 01:43 น. - แก้ไขล่าสุด วันพุธที่ 07 มีนาคม 2012 เวลา 13:02 น.

KARN.TV
โลกแห่งการรับรู้ของเด็ก

แบบฝึกหัดคณิตศาสตร์

ชุด : การบวก / วงจำนวนรูปภาพ ชุดที่ 9

ชื่อ – นามสกุล ..... คะแนน

ต.ย. 2 + = 5

1	2 +	= 9
2	1 +	= 3
3	4 +	= 9
4	5 +	= 8
5	0 +	= 4
6	3 +	= 5
7	7 +	= 9
8	4 +	= 7
9	1 +	= 8
10	2 +	= 6

www.karn.tv อนุบาล - ประถมต้น (ชั้นปีที่ 1) รวม แบบฝึกหัด ตัวอย่าง ข้อสอบ เกี่ยวกับเด็กปฐมวัย ข้อมูลการศึกษา

KARN.TV
โลกแห่งการรับรู้ของเด็ก

แบบฝึกหัดคณิตศาสตร์

ชุด : การบวก / วงจำนวนรูปภาพ ชุดที่ 10

ชื่อ – นามสกุล ..... คะแนน

ต.ย. 2 + = 5

1	7 +	= 9
2	2 +	= 7
3	1 +	= 6
4	0 +	= 3
5	3 +	= 4
6	5 +	= 8
7	1 +	= 9
8	4 +	= 6
9	2 +	= 5
10	3 +	= 7

www.karn.tv อนุบาล - ประถมต้น (ชั้นปีที่ 1) รวม แบบฝึกหัด ตัวอย่าง ข้อสอบ เกี่ยวกับเด็กปฐมวัย ข้อมูลการศึกษา

แบบฝึกหัดชุดที่ 6

แบบฝึกหัดชุดที่ 7

แบบฝึกหัดชุดที่ 8

KARN.TV
โลกแห่งการรับรู้ของเด็ก

แบบฝึกหัดคณิตศาสตร์

ชุด : การบวก / วงจำนวนรูปภาพ ชุดที่ 11

ชื่อ – นามสกุล ..... คะแนน

ต.ย. 2 + = 5

1	1 +	= 3
2	8 +	= 9
3	2 +	= 6
4	4 +	= 7
5	1 +	= 7
6	3 +	= 8
7	0 +	= 4
8	1 +	= 8
9	6 +	= 9
10	2 +	= 7

www.karn.tv อนุบาล - ประถมต้น (ชั้นปีที่ 1) รวม แบบฝึกหัด ตัวอย่าง ข้อสอบ เกี่ยวกับเด็กปฐมวัย ข้อมูลการศึกษา

เขียนโดย Administrator

วันพุธที่ 22 ธันวาคม 2010 เวลา 01:43 น. - แก้ไขล่าสุด วันพุธที่ 07 มีนาคม 2012 เวลา 13:02 น.

KARN.TV
โลกแห่งการรับรู้ของเด็ก

แบบฝึกหัดคณิตศาสตร์

ชุด : การบวก / วงจำนวนรูปภาพ ชุดที่ 12

ชื่อ – นามสกุล ..... คะแนน

ต.ย. 2 + = 5

1	4 +	= 6
2	1 +	= 5
3	2 +	= 4
4	5 +	= 9
5	1 +	= 6
6	0 +	= 8
7	2 +	= 5
8	1 +	= 6
9	4+	= 7
10	6 +	= 9

www.karn.tv อนุบาล - ประถมต้น (ช่วงชั้นที่ 1) ชุด แบบฝึกหัด เรื่องอ่านตัวเลขสอบ ก้าวหรรษาพัฒนาระ ชั้นอนุบาลศึกษา

KARN.TV
โลกแห่งการรับรู้ของเด็ก

แบบฝึกหัดคณิตศาสตร์

ชุด : การบวก / วงจำนวนรูปภาพ ชุดที่ 13

ชื่อ – นามสกุล ..... คะแนน

ต.ย. 2 + = 5

1	0 +	= 4
2	3 +	= 7
3	6 +	= 8
4	2 +	= 6
5	5 +	= 9
6	1 +	= 3
7	3 +	= 8
8	2 +	= 5
9	4+	= 7
10	8 +	= 9

www.karn.tv อนุบาล - ประถมต้น (ช่วงชั้นที่ 1) ชุด แบบฝึกหัด เรื่องอ่านตัวเลขสอบ ก้าวหรรษาพัฒนาระ ชั้นอนุบาลศึกษา

KARN.TV
โลกแห่งการรับรู้ของเด็ก

แบบฝึกหัดคณิตศาสตร์

ชุด : การบวก / วงจำนวนรูปภาพ ชุดที่ 14

ชื่อ – นามสกุล ..... คะแนน

ต.ย. 2 + = 5

1	7 +	= 9
2	1 +	= 4
3	3 +	= 8
4	2 +	= 5
5	6 +	= 9
6	0 +	= 6
7	1 +	= 7
8	5 +	= 9
9	4+	= 6
10	3 +	= 8

www.karn.tv อนุบาล - ประถมต้น (ช่วงชั้นที่ 1) ชุด แบบฝึกหัด เรื่องอ่านตัวเลขสอบ ก้าวหรรษาพัฒนาระ ชั้นอนุบาลศึกษา

เขียนโดย Administrator

วันพุธที่ 22 ธันวาคม 2010 เวลา 01:43 น. - แก้ไขล่าสุด วันพุธที่ 07 มีนาคม 2012 เวลา 13:02 น.

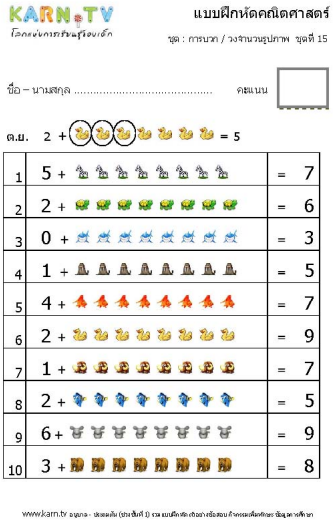

KARN.TV

แบบฝึกหัดคณิตศาสตร์

ชุด : การบวก / วงจำนวนรูปภาพ ชุดที่ 15

ชื่อ – นามสกุล ..... คะแนน

ต.ย. 2 + = 5

1	5 +	= 7
2	2 +	= 6
3	0 +	= 3
4	1 +	= 5
5	4 +	= 7
6	2 +	= 9
7	1 +	= 7
8	2 +	= 5
9	6 +	= 9
10	3 +	= 8

www.karn.tv อนุบาล - ประถมต้น (ประถมปีที่ 1) รวม แบบฝึกหัด คำถาม ข้อสอบ คำตอบ เฉลยคำตอบ ข้อมูลความคิดเห็น

แบบฝึกหัดชุดที่ 12