ชื่อ – นามสกุล ..... **คะแนน**

<u>โจทย์</u> ระบายสีแผนภาพแสดงกลุ่มเลขตามที่กำหนด แล้วเติมจำนวนเลขของกลุ่มนั้นลงในช่องสุดท้ายทางขวามือ

1 , 4 2 , 3 3 , 2	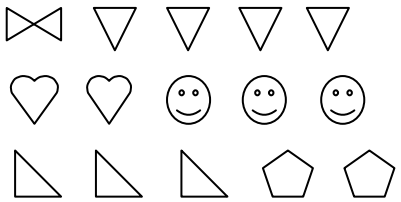	
1 , 5 2 , 4 3 , 3	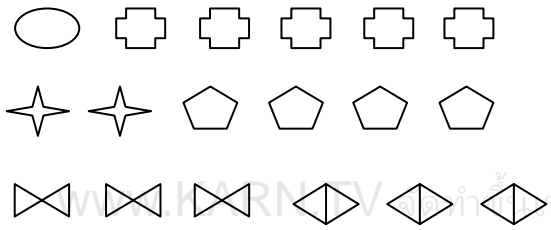	
1 , 7 2 , 6 3 , 5 4 , 4	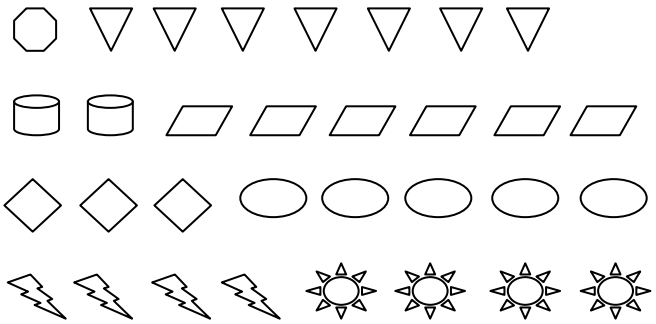	
1 , 8 2 , 7 3 , 6 4 , 5	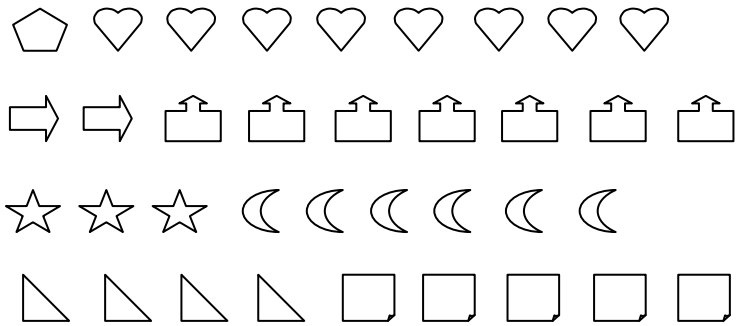	

www.KARN.TV จัดทำขึ้นเพื่อส่งเสริมการศึกษา ห้ามจำหน่าย